Rechnen mit Bildern/ Übungsblatt 15

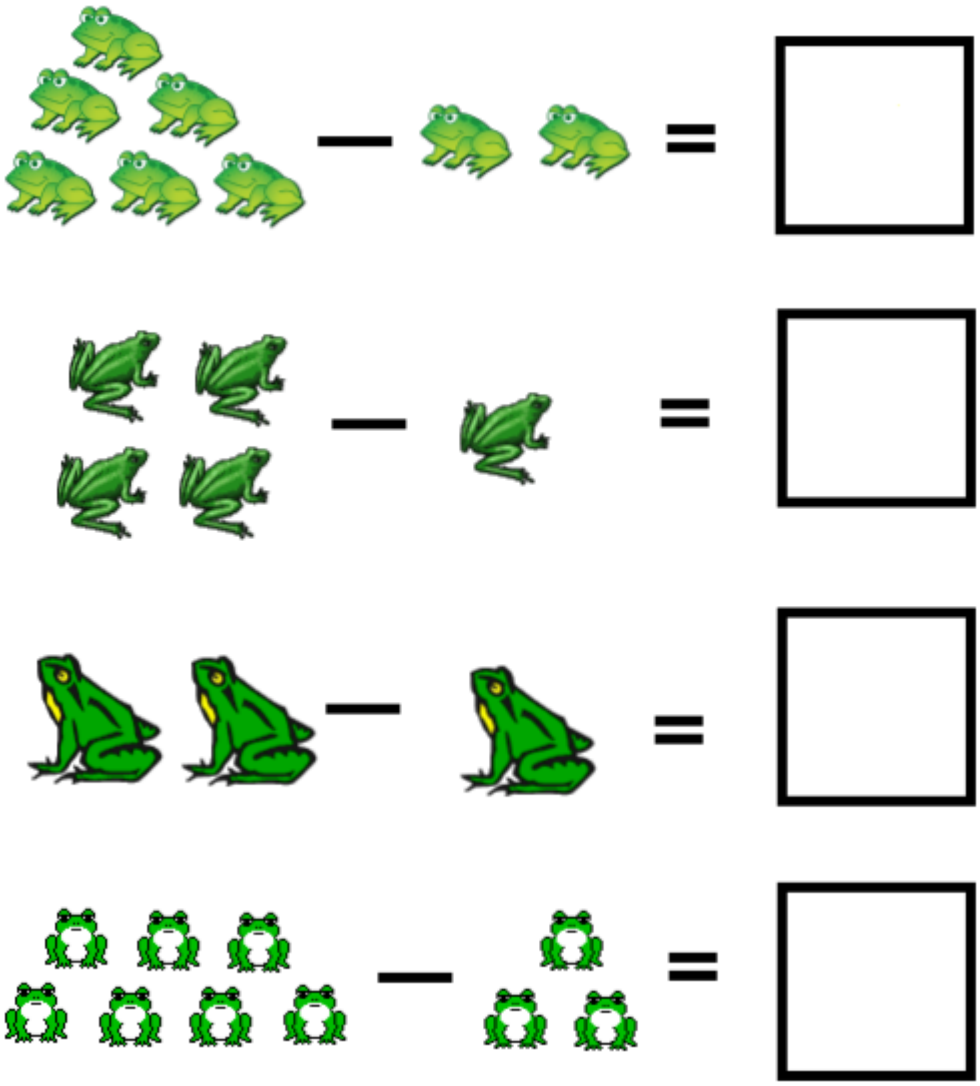

Ziehe die Frösche voneinander ab und schreibe die richtigen Zahlen in die richtigen Kästchen!

Lösungen:

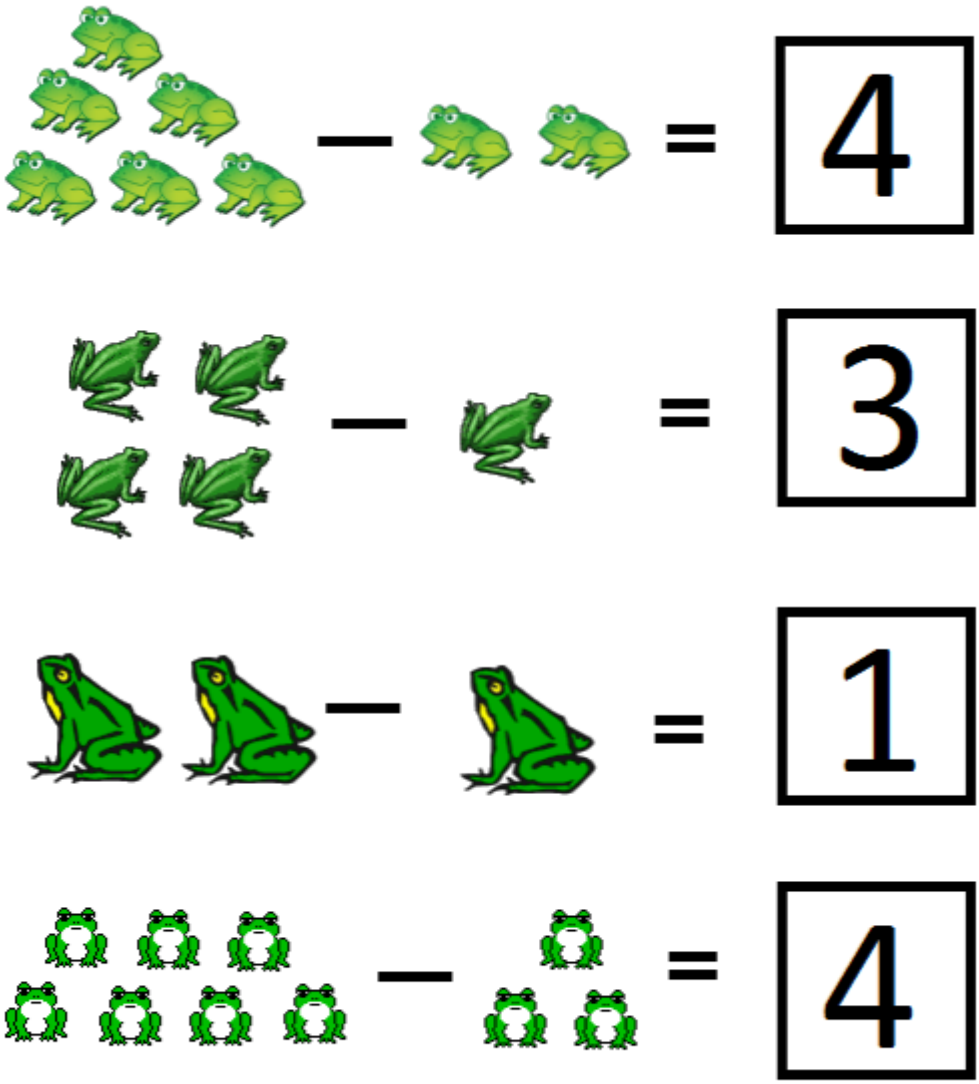